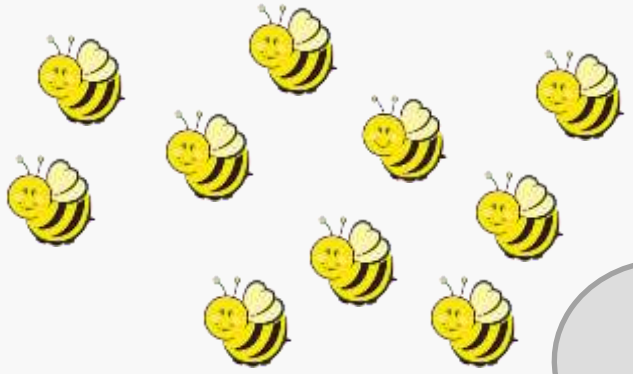

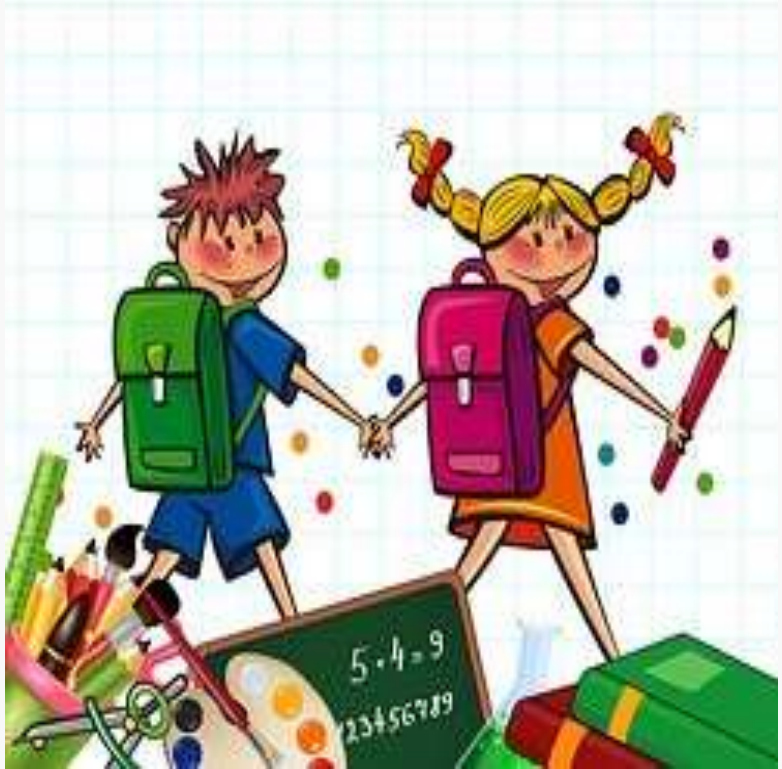

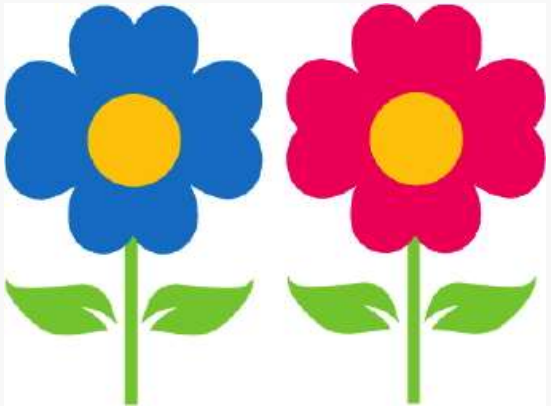

Σήμερα αποφασίσαμε να πάμε μια βόλτα στο λιβάδι και βρήκαμε 10 μέλισσες κοντά σε 2 λουλούδια. Πρέπει να τις βοηθήσετε να βρουν με ποιους τρόπους μπορούν να καθίσουν στα 2 λουλούδια να μαζέψουν τη γύρη,
Είμαστε σίγουροι ότι θα τους δώσετε πολλές ιδέες

Στο λιβάδι έχει 10

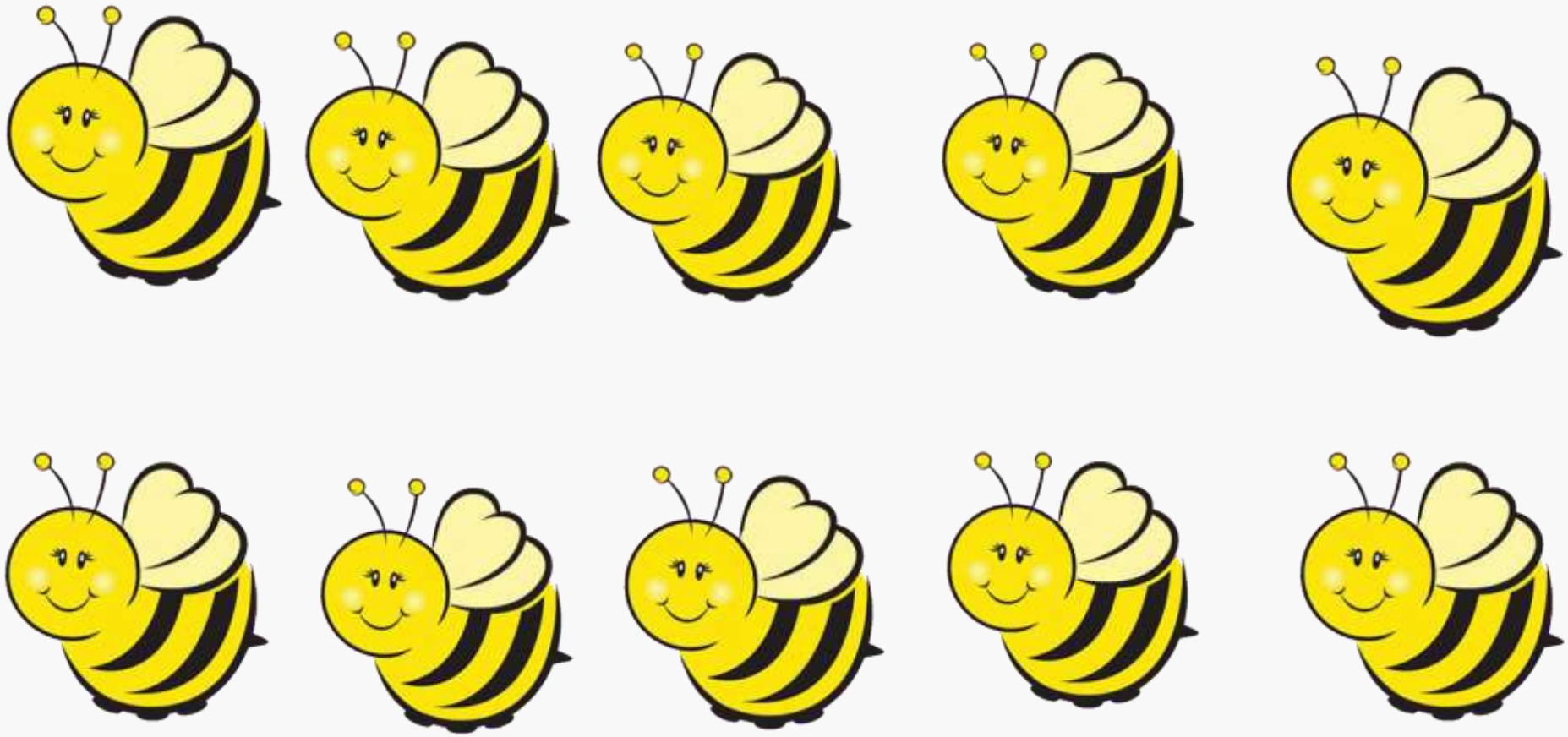

Στο λιβάδι έχει 2

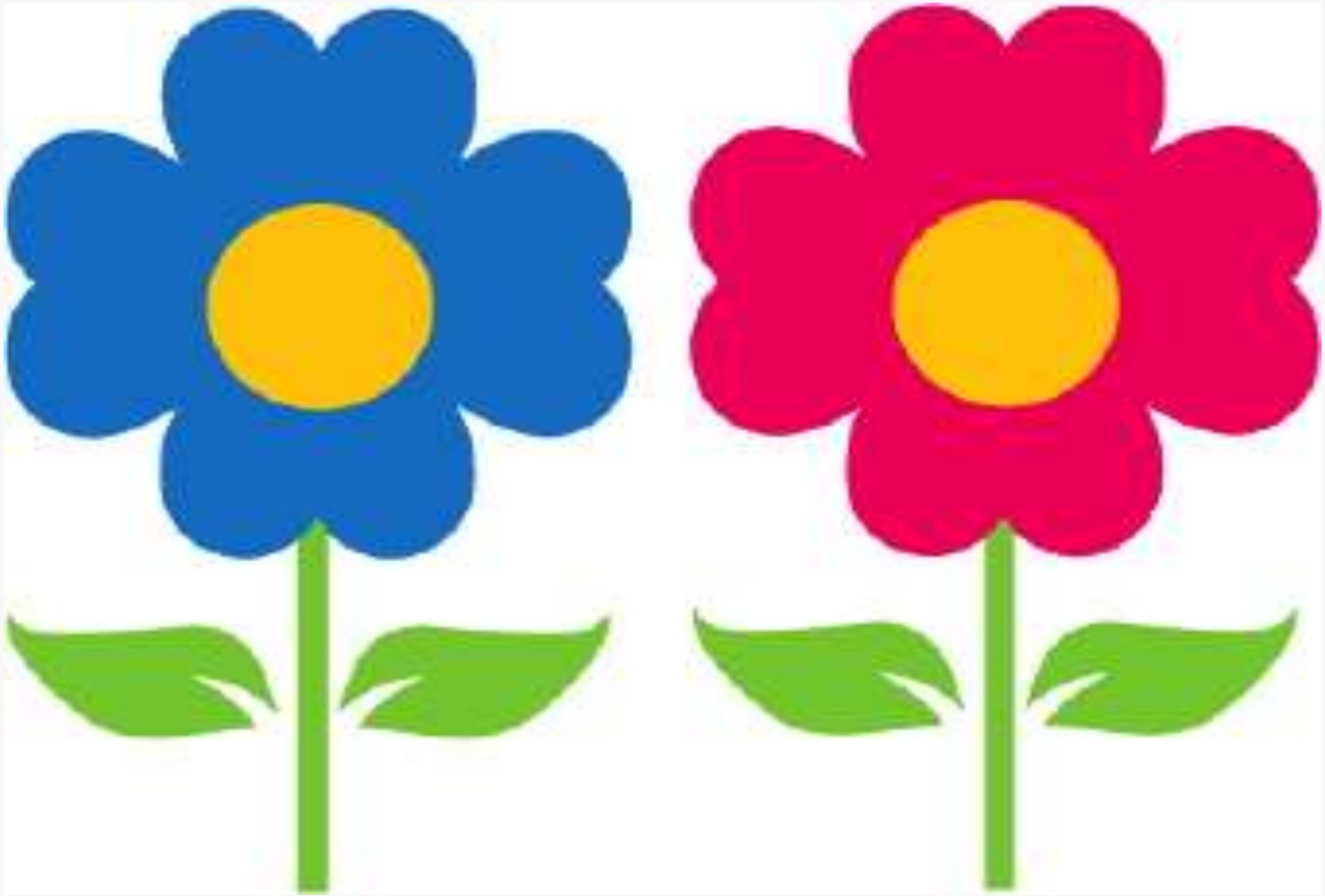

Μπορείς να δείξεις με πόσους τρόπους οι 10 μέλισσες μπορούν να καθίσουν στα 2 λουλούδια

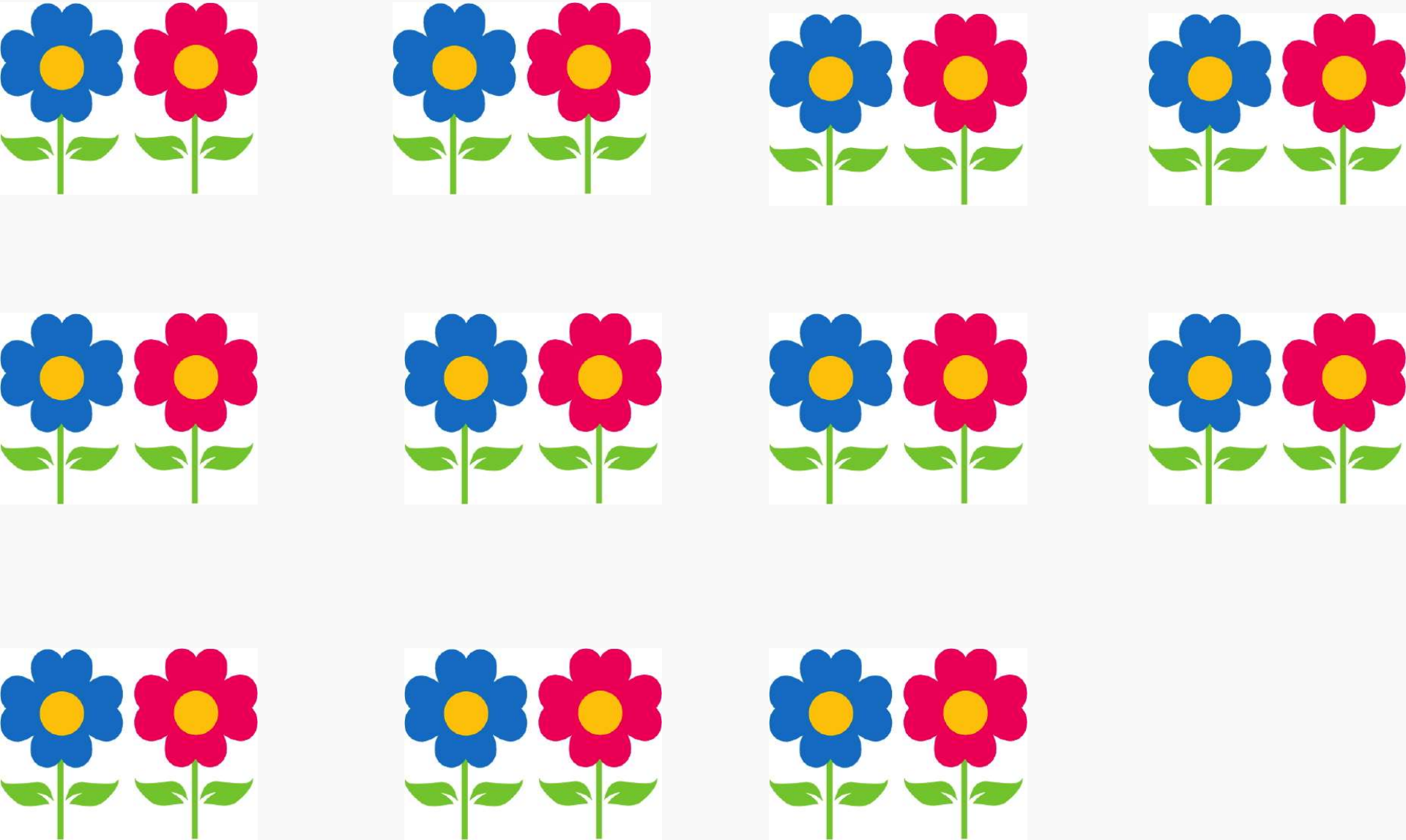

Σου δίνω ένα παράδειγμα.

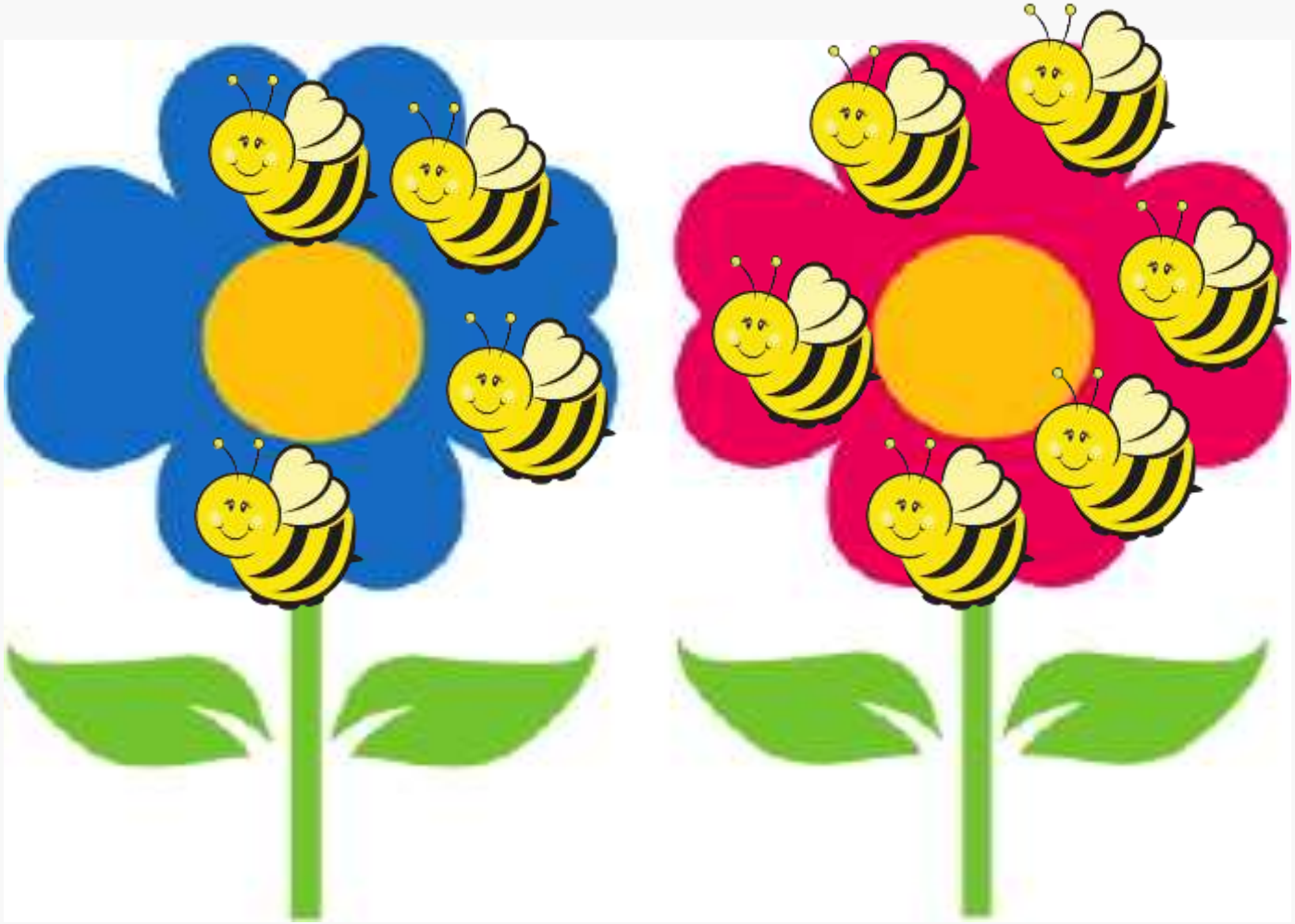

4 + 6 = 10

Τώρα συνέχισε εσύ….